MASSE	Séquence 3	Séance 2
CP	TRACE ÉCRITE SANS CONCLUSION	

	Combien de cubes pèsent les bouteilles ? Chaque groupe d'élèves a une bouteille de même masse.
	La bouteille C pèse ..... . La bouteille D pèse ..... .
	....